Gráficos y azar

Nombre: _____

Empiezo la ficha el día: _____

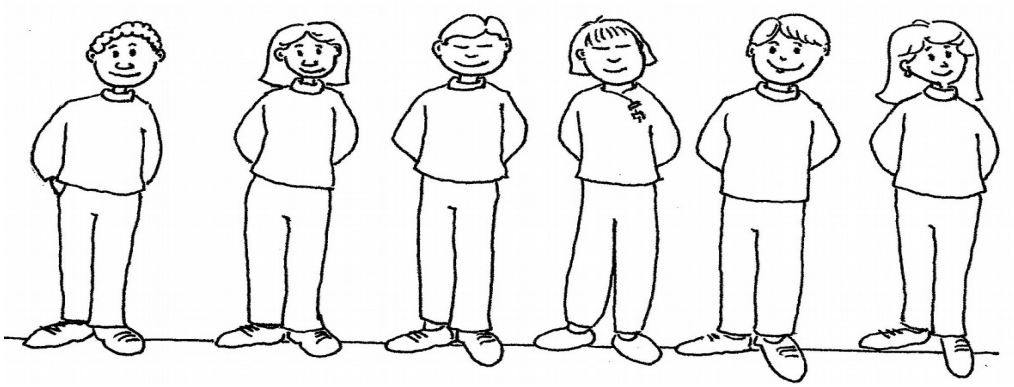

Coloreo las combinaciones que tienen para vestirse Carmen, Hua, Marina, Pepe, Alí y Sergio. Ellos tienen en su armario tres camisetas (roja, verde y blanca) y dos pantalones vaqueros (azul y negro).

En el lanzamiento de un dado consideramos los sucesos:

A) Salir número menor o igual que 3.
B) Salir número impar.

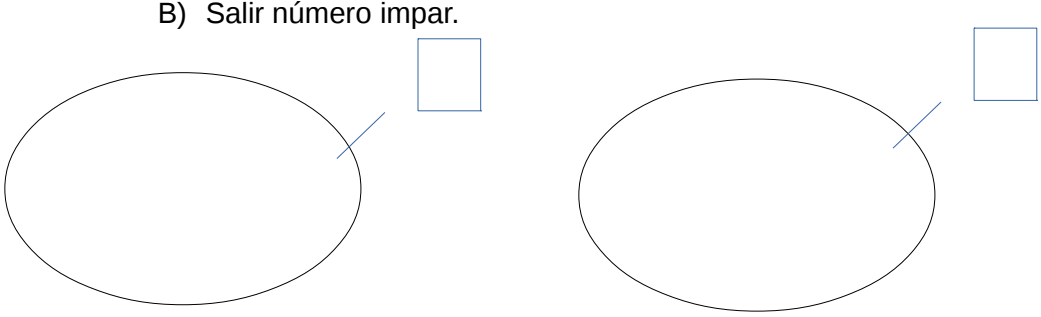

Calculo A ∪ B. (todos los puntos).

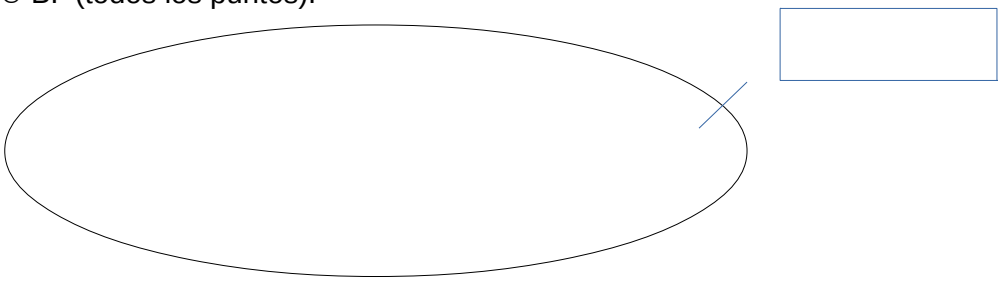

Calculo A ∩ B. (los puntos que se repiten).

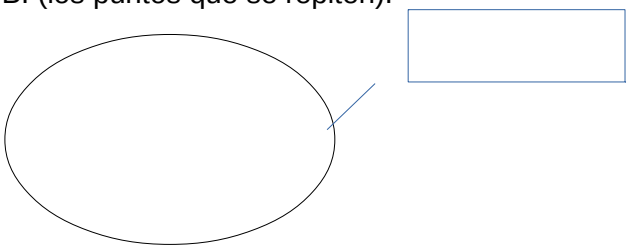

Gráficos y azar

Nombre: _____

Empiezo la ficha el día: _____

1.

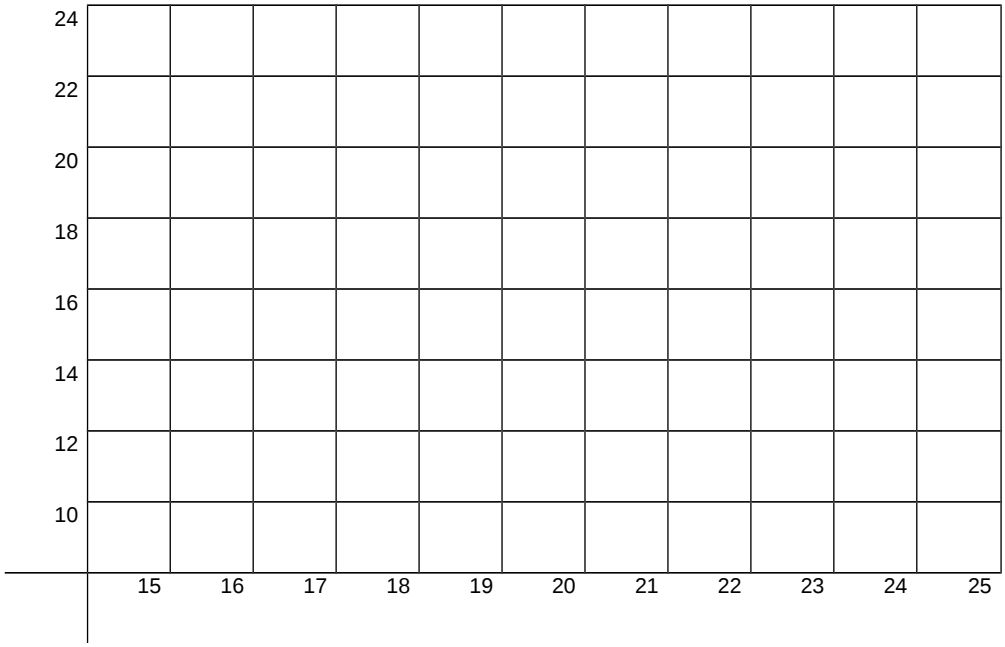

Represento la variable de temperatura de esta tabla.

Días (x)	15	16	17	18	19	20	21	22	23	24	25
Temperatura (y)	16	10	12	24	20	16	14	18	20	18	20

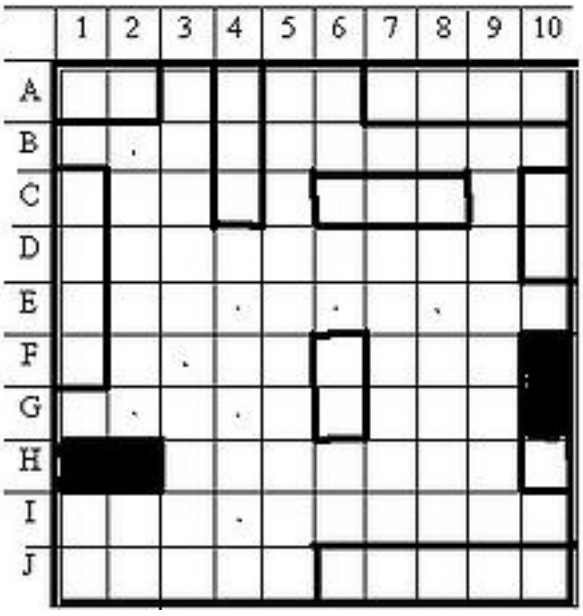

Coloreo de rojo los cuadros:
(1, A), (2,A), (6, F), (6, G) , (10, C) y (10, D)

Coloreo de gris los cuadros:
(4, A), (4, B), (4, C), (6, C), (7, C) y (8, C)

Coloreo de azul los cuadros:
(2, B), (3, F), (4, I), (8, E), (6, F) y (9, I)

Gráficos y azar

Nombre: _____

Empiezo la ficha el día: _____

Sigo el camino de la savia en el árbol. El camino de la izquierda lo coloreo de azul, el camino del centro lo coloreo de rojo y el camino de la derecha lo coloreo de gris.

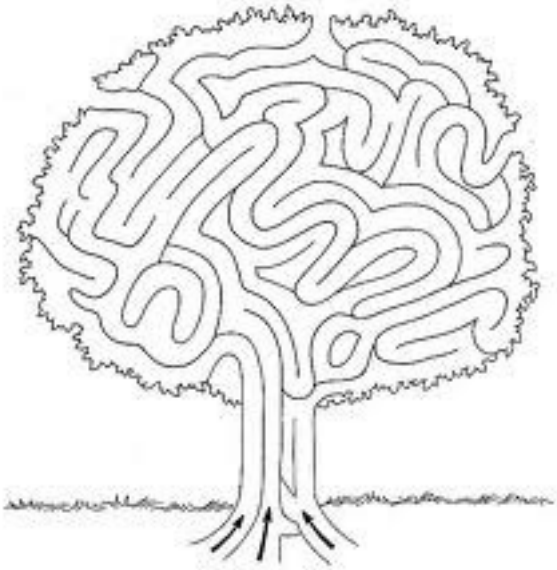

Sigo el camino.

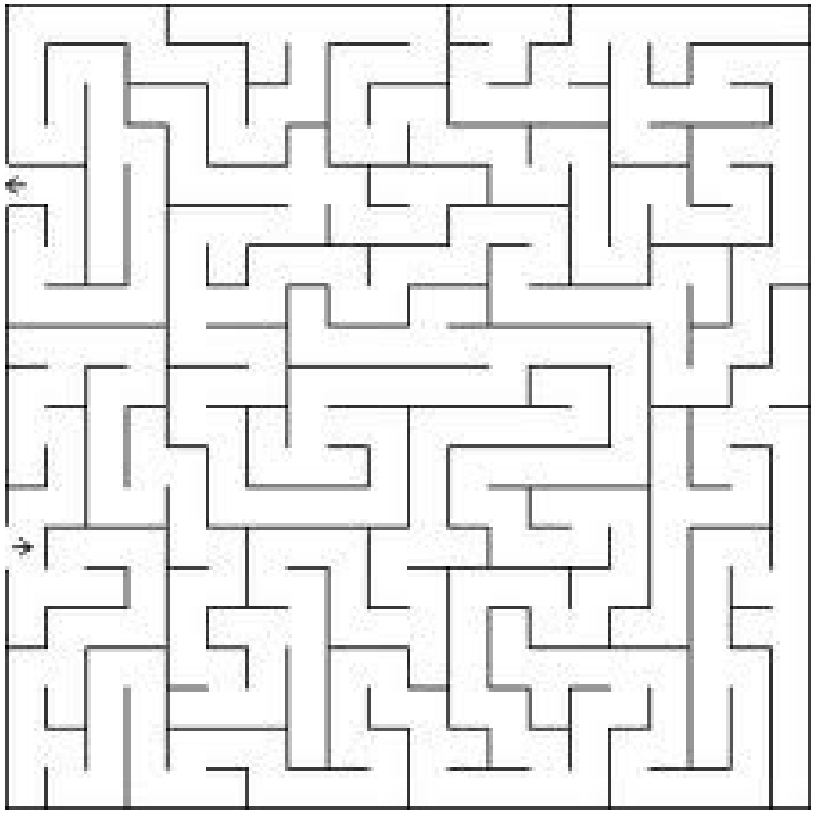

Gráficos y azar

Nombre: _____

Empiezo la ficha el día: _____

Busco parejas

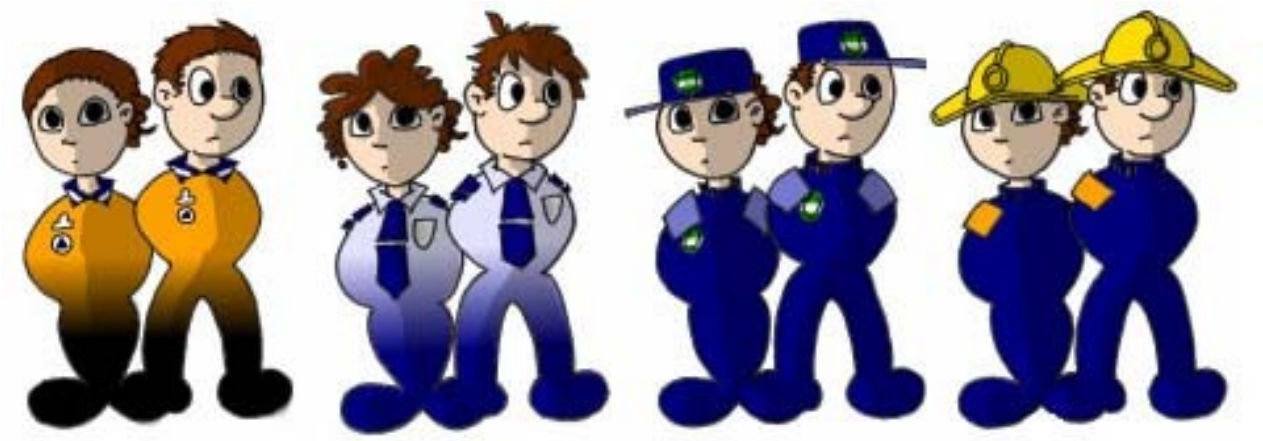

protección civil | policía local | policía nacional | bombero

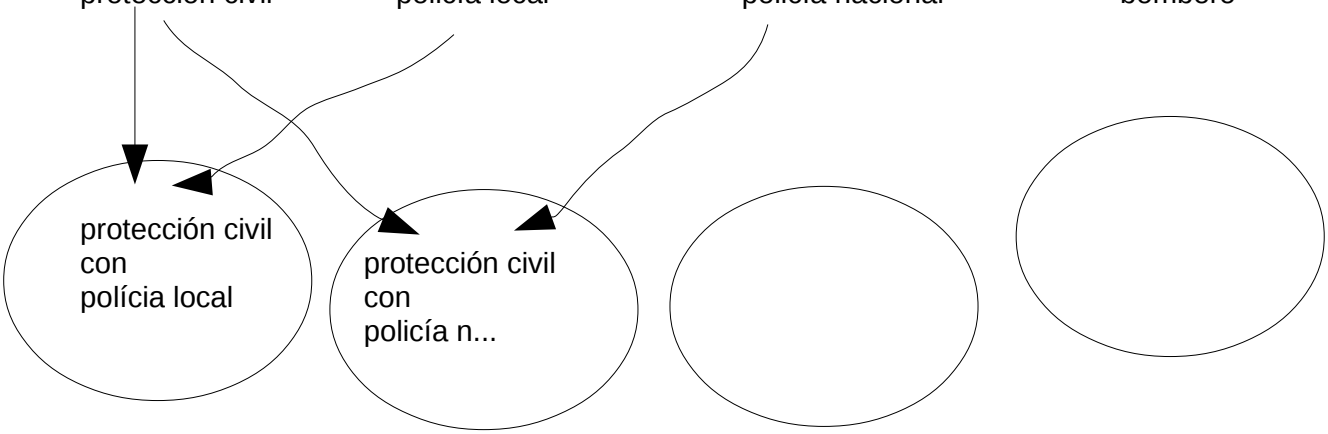

Dibujo mi pareja favorita y les pongo el nombre.

Gráficos y azar

Nombre: _____

Empiezo la ficha el día: _____

1	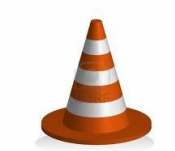			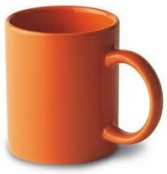		
2			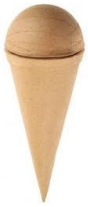		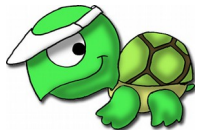	
3		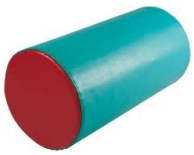				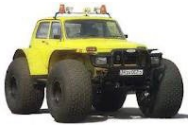
	A	B	C	D	E	F

Completo.

El cono está en la casilla (A,.....)

La taza está en la casilla (D, ...)

El helado está en la casilla (..... , ...)

La tortuga está en ....

El cilindro está...

El coche ...

Nombre: _____

Empiezo la ficha el día: _____

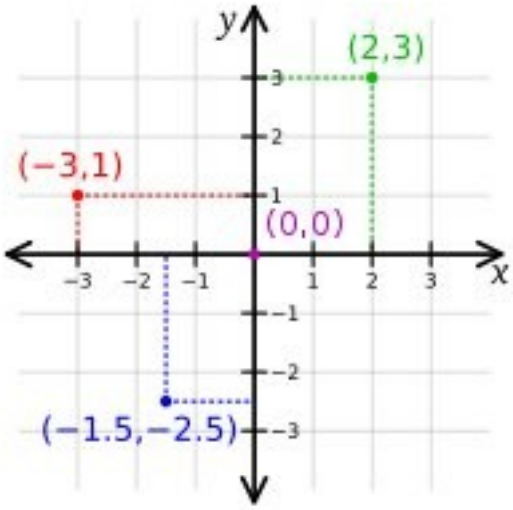

Represento estos puntos.

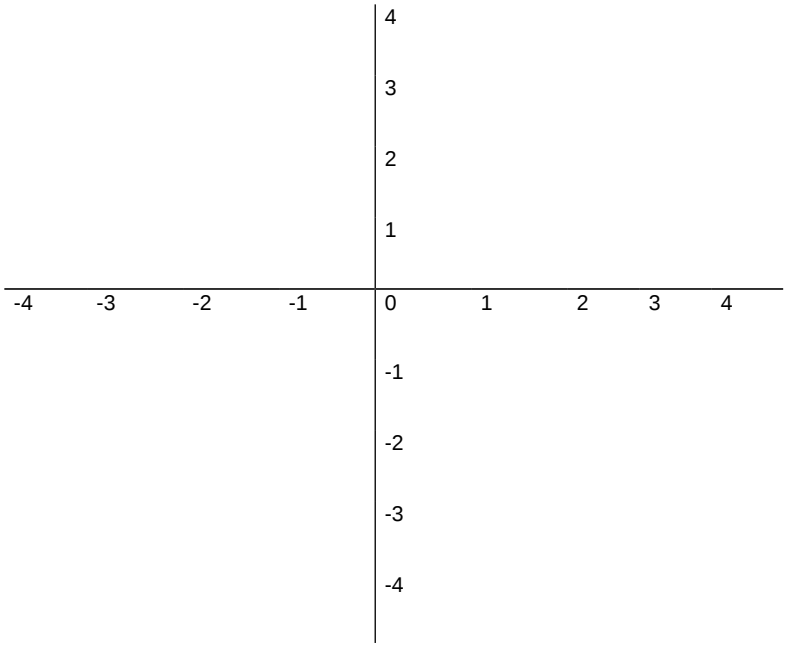

A (2, - 3) **B (4, 4)** **C (- 4, -1)** **D (- 2, 3)**

Uso las reglas para que los puntos se puedan situar mejor.